LICEO SCIENTIFICO STATALE "E. VITTORINI" - MILANO

VERIFICA - TERZA PROVA

CLASSE V C

Milano, 26 novembre 2013

COGNOME E NOME _____

Si richiedono:

- risposte pertinenti, esaurienti e formalmente corrette
- linguaggio specifico appropriato
- risposte per un massimo di 10 righe

MATERIA: LATINO

I QUESITO: Il clima culturale durante la prima età imperiale: come sono i rapporti fra intellettuali e potere, quali gli argomenti più trattati?

.....

.....

.....

.....

.....

.....

.....

.....

.....

.....

II QUESITO: Il candidato evidenzi le caratteristiche formali delle Favole di Fedro e illustri che tipo di visione dei rapporti umani e della vita riflettono.

.....

.....

.....

.....

.....

.....

.....

.....

.....

.....

LICEO SCIENTIFICO "ELIO VITTORINI" – MILANO
Classe 5^C 26-11-2013
TERZA PROVA : FISICA

Cognome..... Nome.....

1) Ricava l'espressione che fornisce la capacità di un condensatore piano. Spiega poi cosa accade alla carica presente sulle armature di un condensatore piano, mantenute ad una d.d.p. costante, se esse vengono avvicinate

.....
.....
.....
.....
.....
.....
.....
.....
.....
.....
.....
.....
.....
.....
.....
.....

2) Definisci una superficie equipotenziale, evidenzia le sue proprietà e riporta alcuni esempi

.....

.....

.....

.....

.....

.....

.....

.....

.....

.....

.....

.....

.....

.....

.....

.....

.....

.....

.....

PROVA DI STORIA

Nome_____Cognome_____Data_____Classe VC

Svolgi le seguenti tracce rispettando il numero di righe a disposizione.

1. Illustra le principali novità e caratteristiche della Prima Guerra mondiale.

2. Delinea le condizioni e i limiti della pace di Versailles.

Liceo Scientifico "Elio Vittorini" – Milano

Prima simulazione della III Prova dell'Esame di Stato

Anno scolastico 2013-2014

Classe 5^ C **Lingua Straniera: Inglese**

Nome_____ Cognome_____

Answer the following questions.

1. What do we mean by *The Victorian Compromise*?

_____
_____
_____
_____
_____
_____
_____
_____
_____
_____
_____
_____
_____
_____

1. Though one of the most important aspect of Romanticism was the stress on Imagination, the world of the senses was not neglected. Try to explain the connection between the two fields of knowledge and the different response of the poets of the period.

_____
_____
_____
_____
_____
_____
_____
_____
_____
_____
_____
_____
_____
_____

Simulazione della terza prova dell'esame di stato Classe 5^ C 26/11/2013

Cognome e nome..... Voto.....

SCIENZE: rispondere in modo sintetico ma esauriente in un massimo di 10 righe.

1. Definisci la giacitura di una massa rocciosa e i parametri che caratterizzano uno strato.

2. Analizza la struttura dei silicati.

LICEO SCIENTIFICO "ELIO VITTORINI" – MILANO
Classe 5^C 15-4-2014
TERZA PROVA : FISICA

Cognome..... Nome.....

1) Descrivi come può essere prodotta una corrente alternata. Ricava la fem alternata e spiega il significato della fem efficace

.....

.....

.....

.....

.....

.....

.....

.....

.....

.....

.....

.....

.....

.....

.....

.....

.....

.....

.....

.....

2) Ricava la densità di energia del campo magnetico e confrontala con la densità di energia del campo elettrico

.....

.....

.....

.....

.....

.....

.....

.....

.....

.....

.....

.....

.....

.....

.....

.....

.....

.....

.....

.....

.....

.....

COGNOME NOME CLASSE 5 C Data 15- 04-2014

SIMULAZIONE TERZA PROVA FILOSOFIA

1. In "Essere e tempo" **Heidegger** ci offre una nuova **analisi ontologica**, basata sulla differenza tra l'essere degli enti e l'essere umano. Illustra questa differenza (max 10 righe).

.....

.....

.....

.....

.....

.....

.....

.....

.....

.....

2. Esponi sinteticamente il contenuto delle due **topiche freudiane e le loro relazioni**. (max 10 righe)

.....

.....

.....

.....

.....

.....

.....

.....

.....

.....

Liceo Scientifico Statale E.Vittorini
Anno scol. 2013-2013 Classe 5 sez. C
Seconda Simulazione di Terza Prova

Name_____Surname_____Date_____

Answer the following questions.

1. Why does Joyce set most of his works in Dublin and what does the city stand for?

2. In *Heart of Darkness* the identification of colonization and savagery is personified by the figure of Mr. Kurtz. How are the general history of the Congo and the ideals of Colonialism in Africa linked to Conrad's own experience and literary production?

SIMULAZIONE DI TERZA PROVA

Classe 5 C

15 aprile 2014

COGNOME E NOME ..... **VOTO**.....

MATERIA: SCIENZE

1) Analizza l'attività vulcanica esplosiva.

2) Analizza le dorsali oceaniche.

Cognome.....Nome..... . Classe.....

STORIA DELL'ARTE

Identifica le opere riprodotte, **descrivi le caratteristiche dell'autore e della corrente artistica,** infine commenta sinteticamente l'opera.
(10 righe circa. Barra l'epoca corretta Inizi e fine primi e ultimi 10)
.

Autore:.....Titolo o denominazione.....

Secolo:..... Inizi Prima metà Seconda metà fine

.....

.....

.....

.....

.....

.....

.....

.....

.....

.....

.....

Autore:..... titolo o denominazione.....
Secolo:..... Inizi Prima metà Seconda metà fine

.....

.....

.....

.....

.....

.....

.....

.....

.....

.....

.....

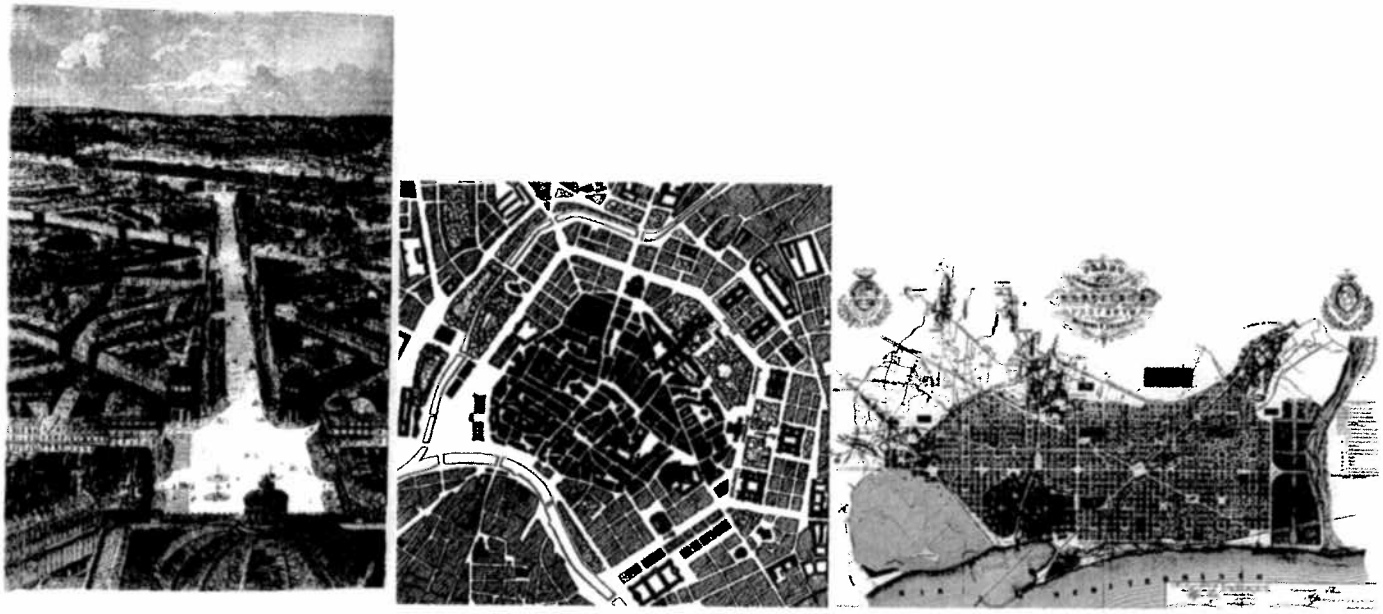

a

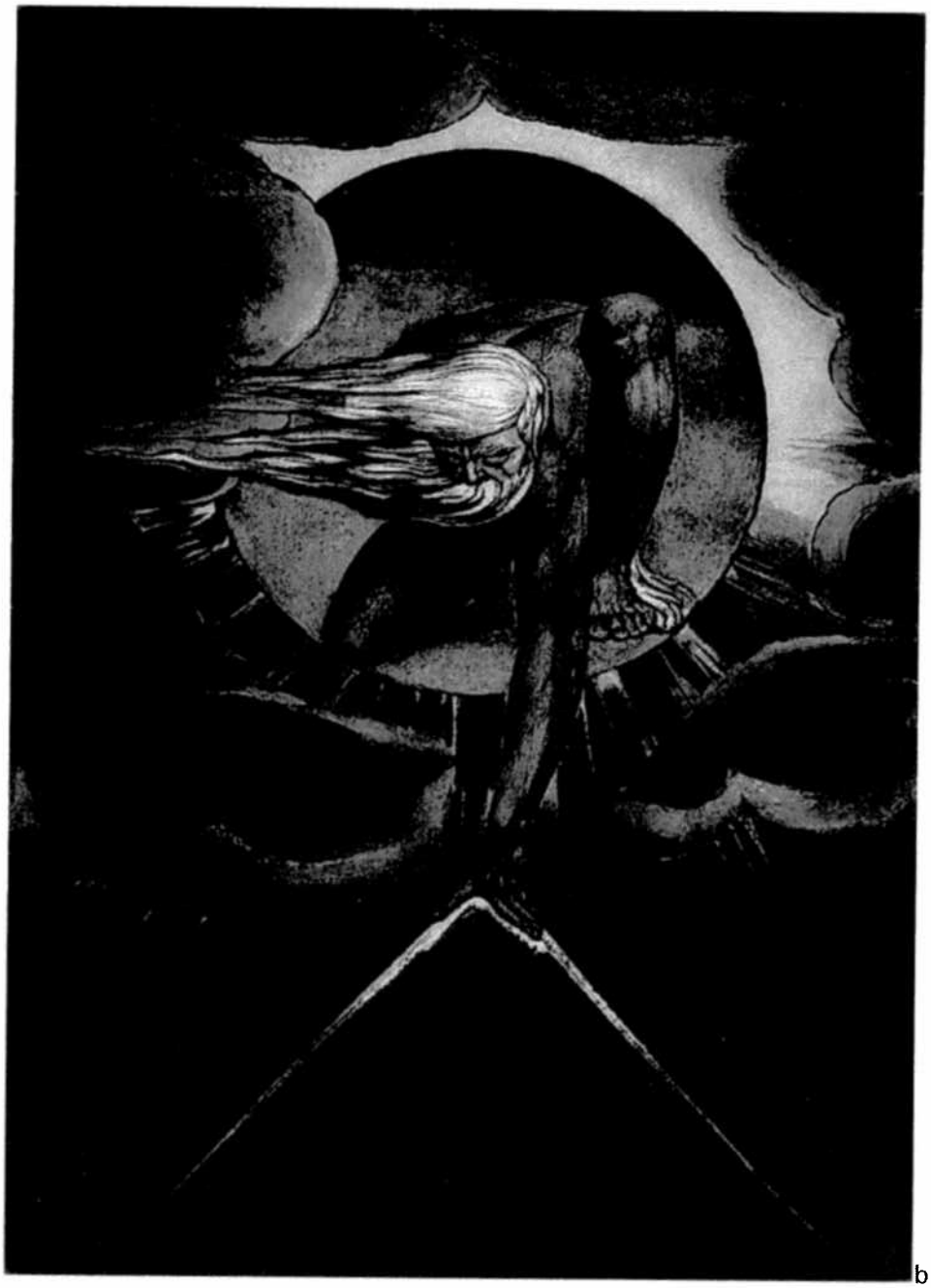

b

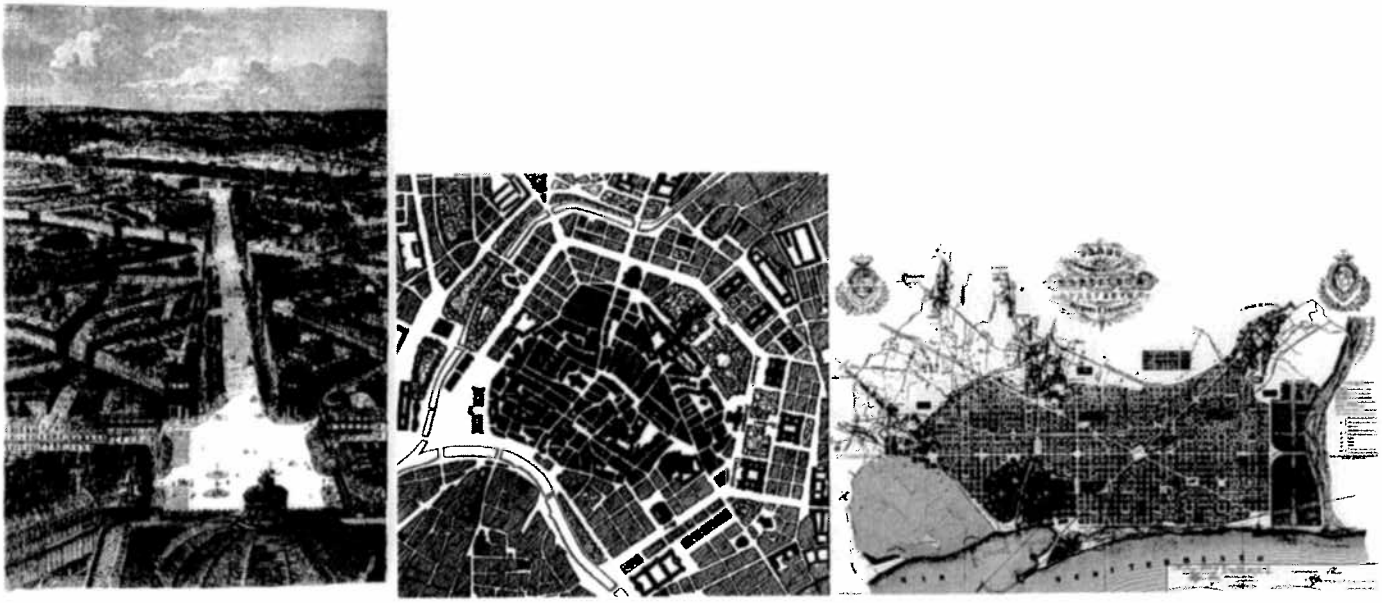

a

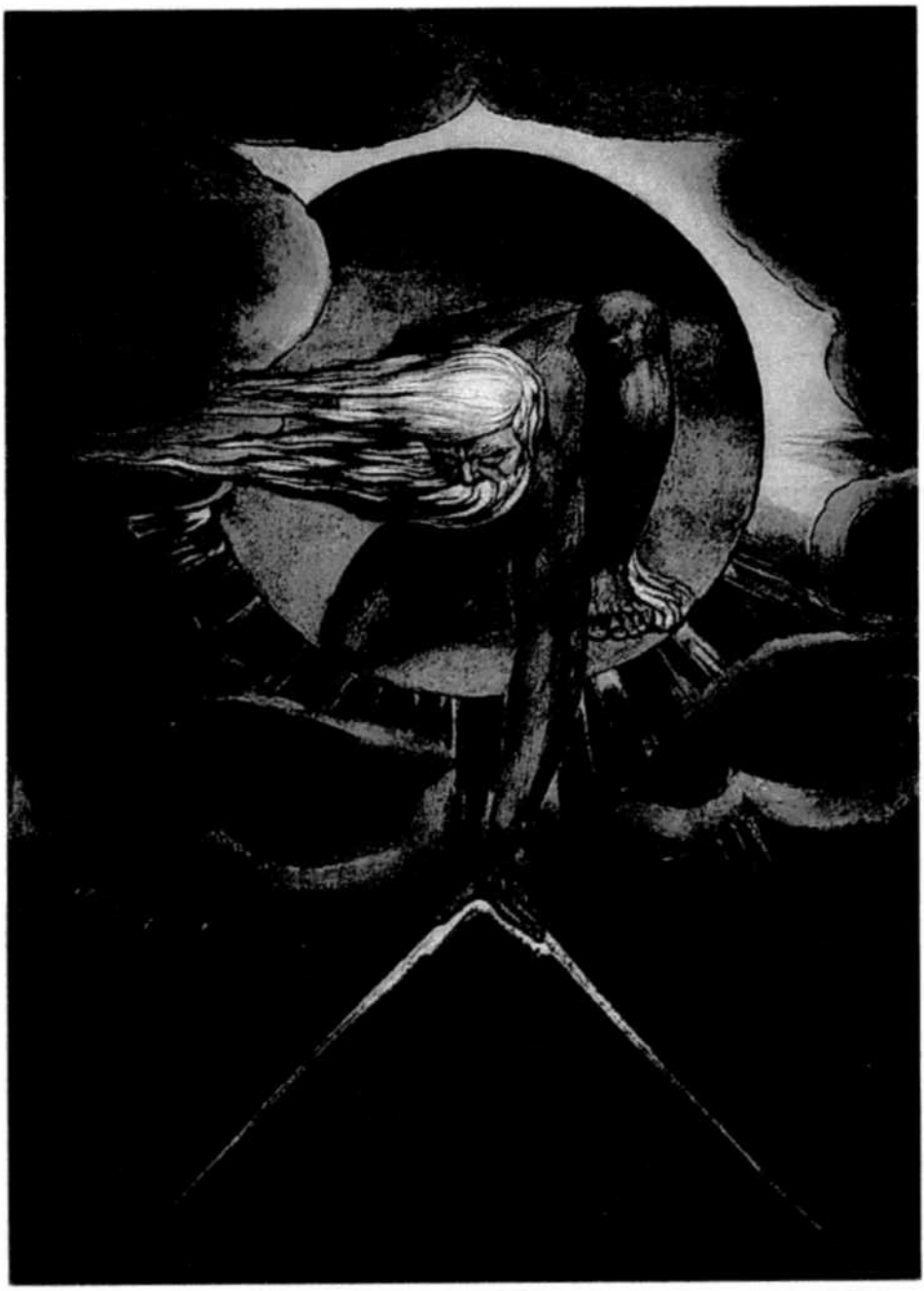

b